Урок математики

1 класс

Учитель: Светлана Викторовна Римавичене

T35 1P4N

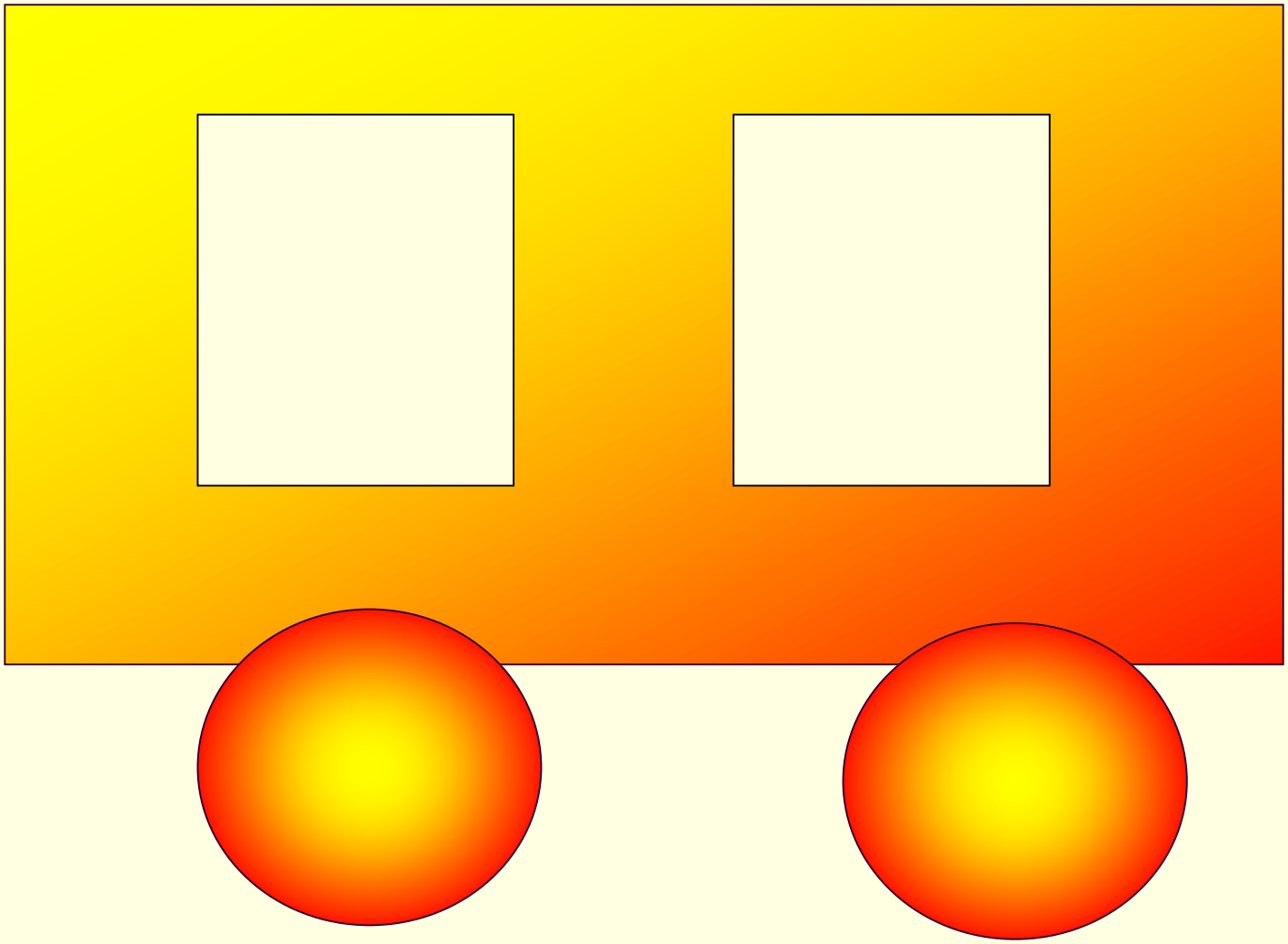

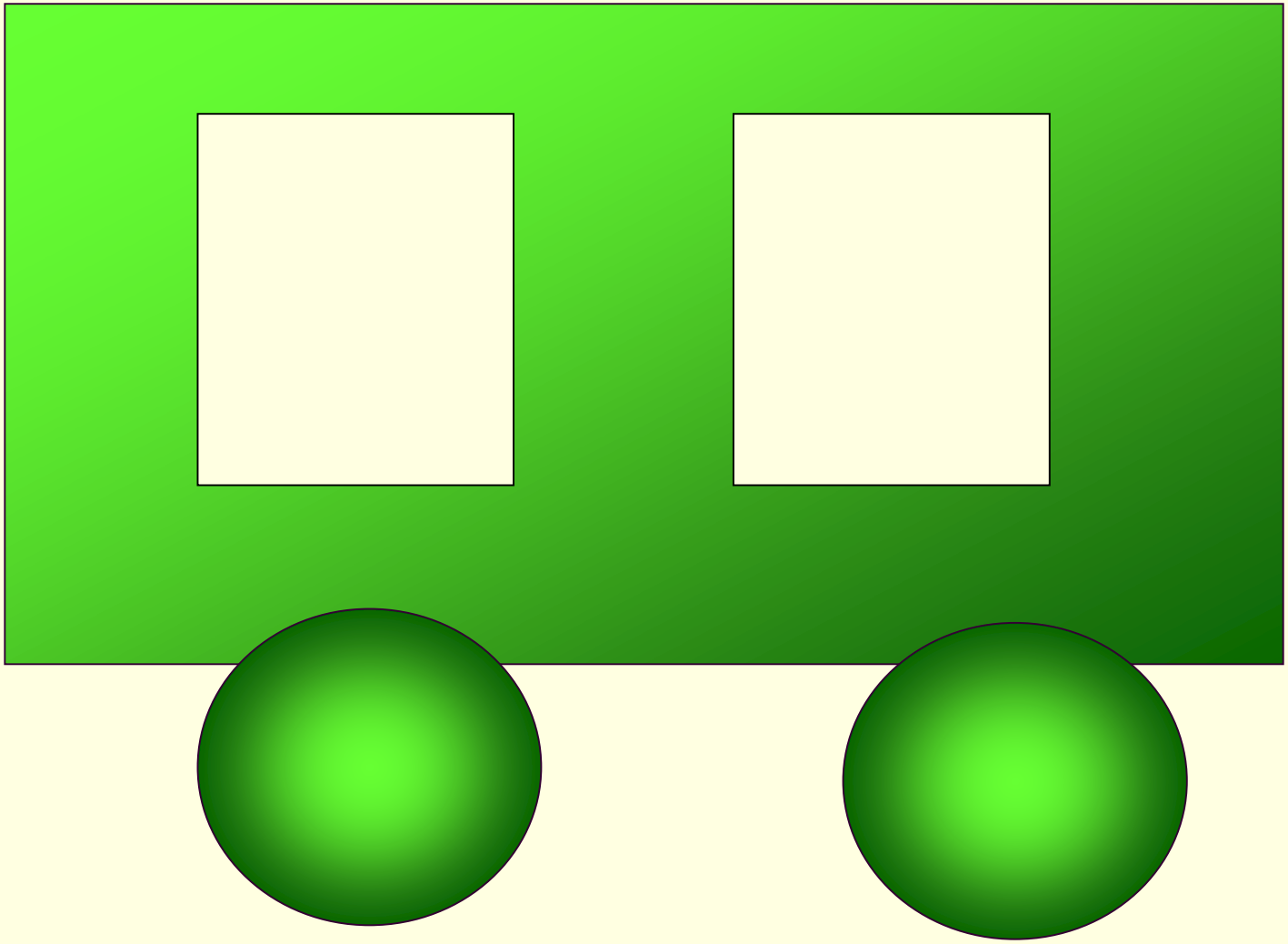

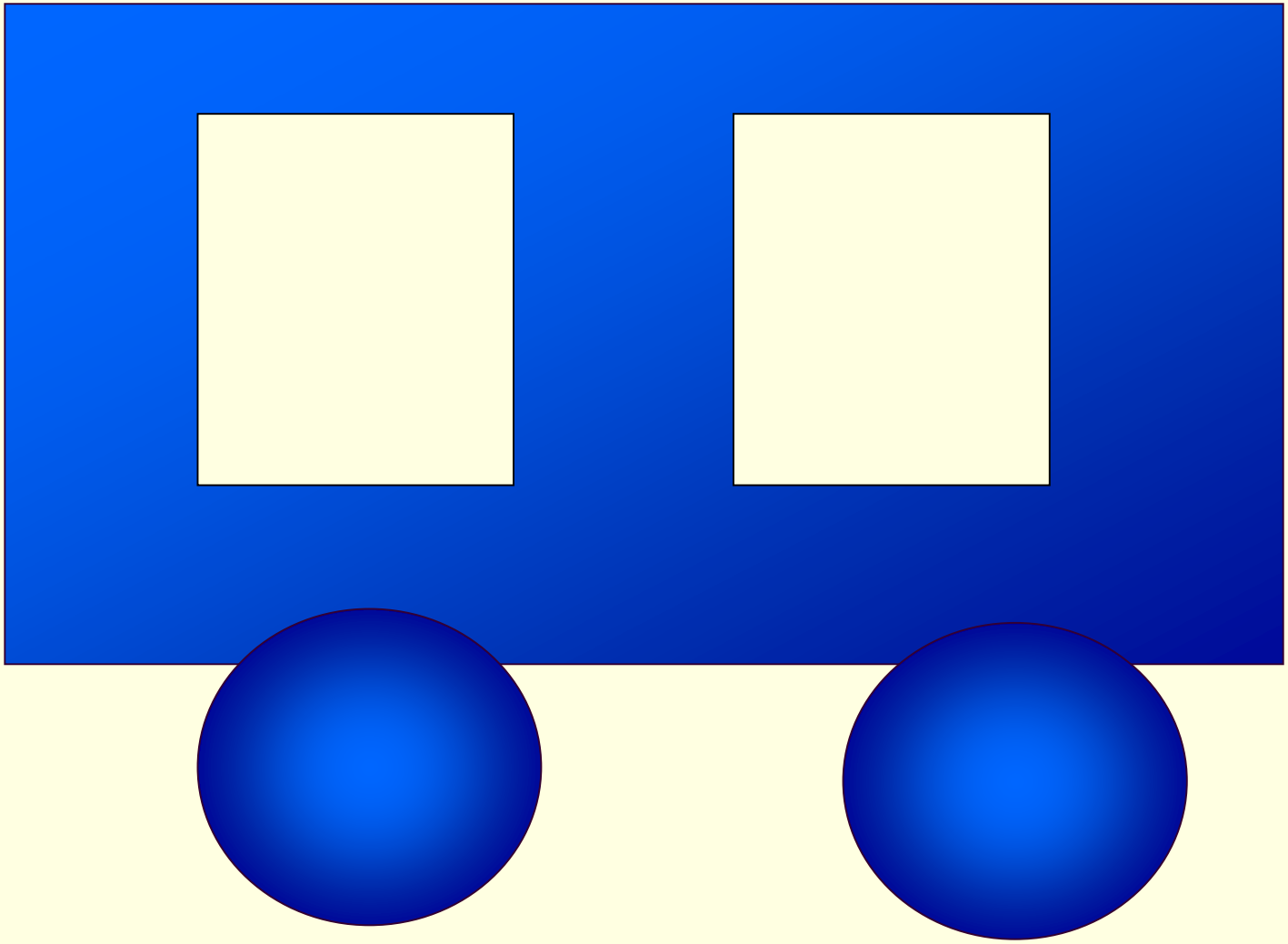

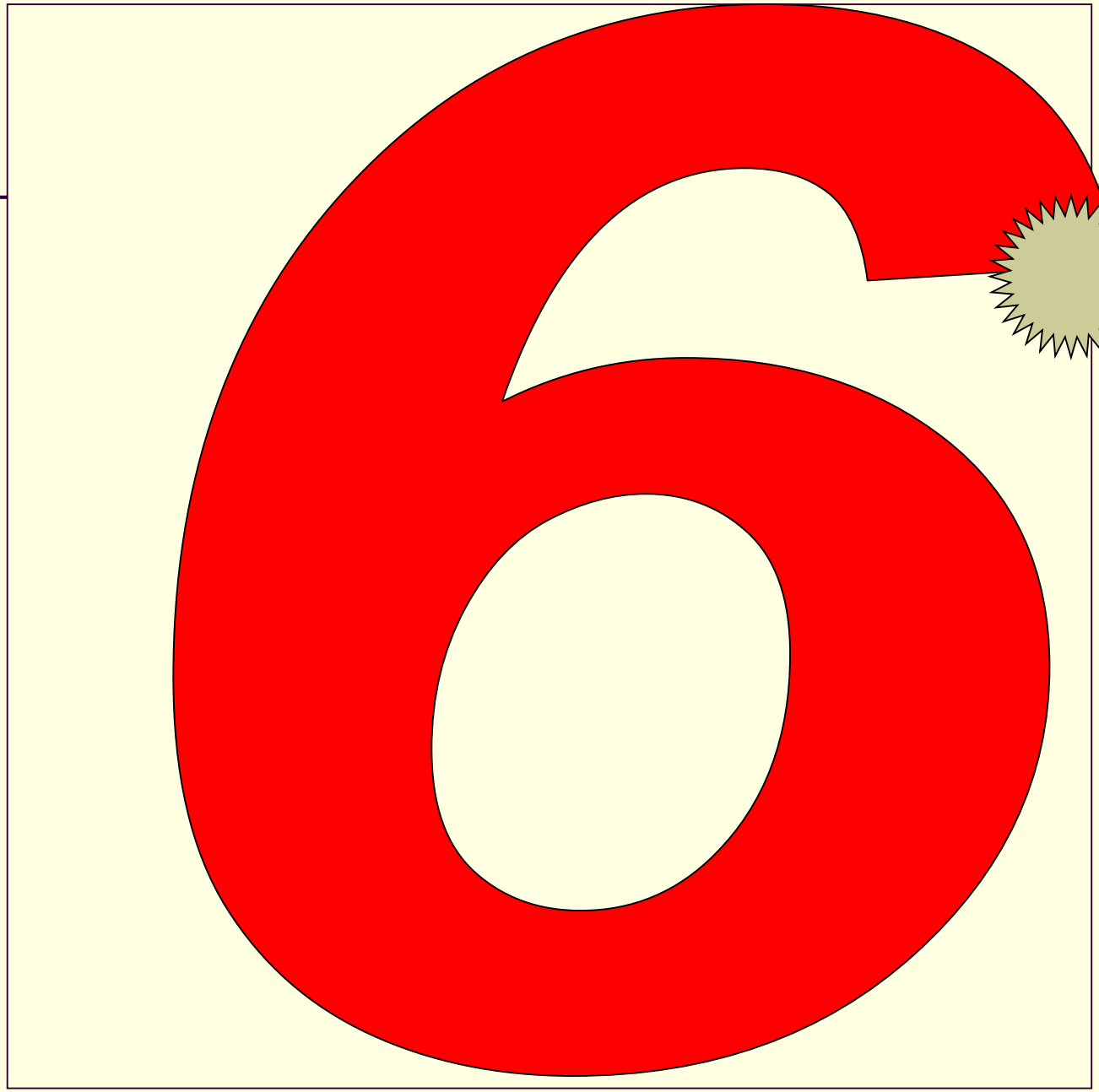

Выберите ряд чисел, которым пользуются при счете …

1. 12345678910
2. 12334578910
3. 211354678910
4. 2314568777910

Выберите число, которое больше 5 на 1:

1. 8
2. 7
3. 1
4. 6

Какое число пропущено в данном ряду чисел: 10 8 6 _____ 2

1. **5**
2. **4**
3. **3**
4. **6**

Выберите пропущенный знак

5 ____ 6

1. <
2. >
3. =
4. ≠

Аня задумала число. Ты называешь его, когда считаешь парами до 10 и тройками до 9. Какое это число?

1. 4
2. 9
3. 6
4. 8

Молодцы!!!

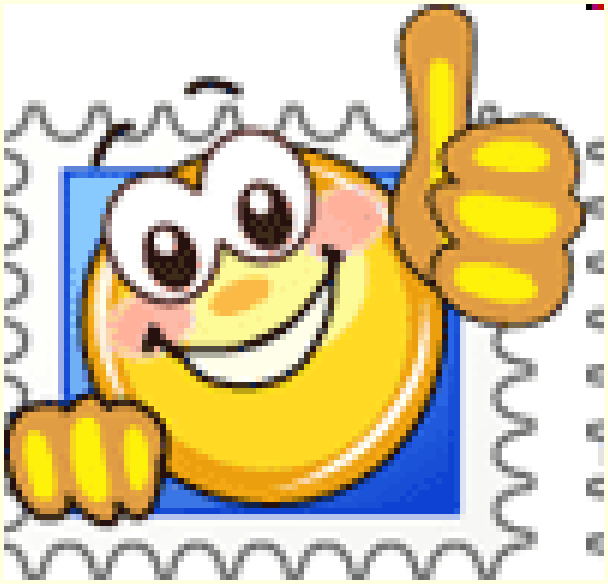